12 Zählbilder „Schneemänner"

www.mathemonsterchen.de
Bilder: mycutelobsterdesigns

1 Wie viele Schneemänner sind es ?

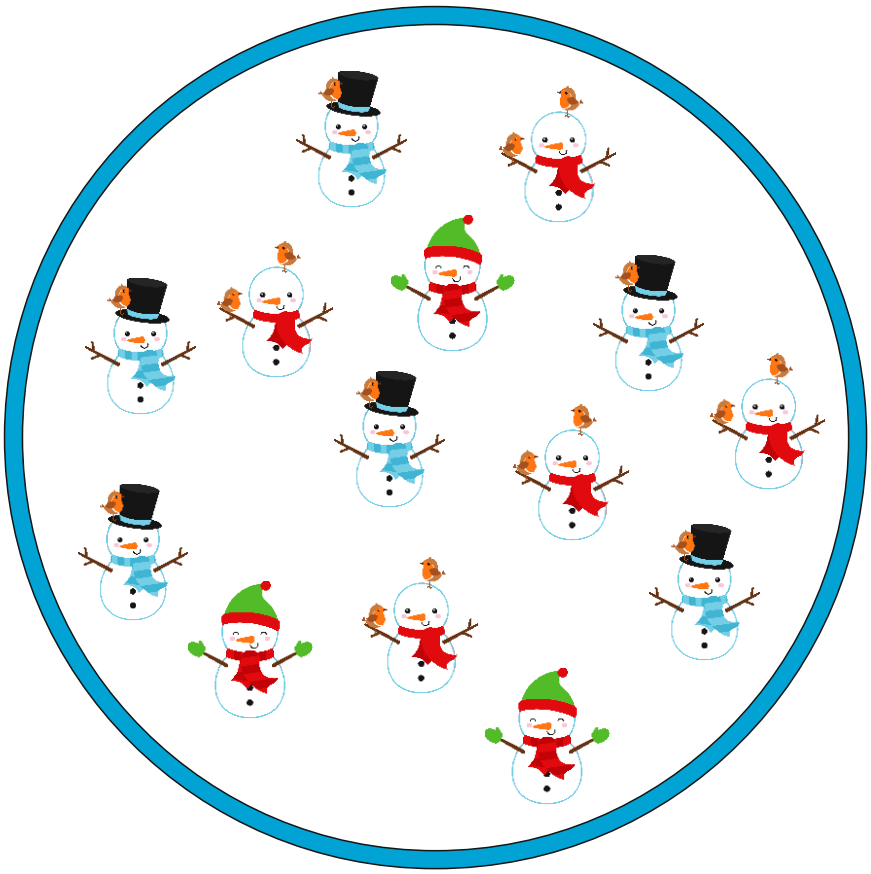

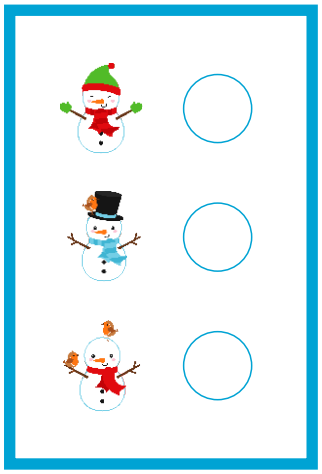

2 Wie viele Schneemänner sind es ?

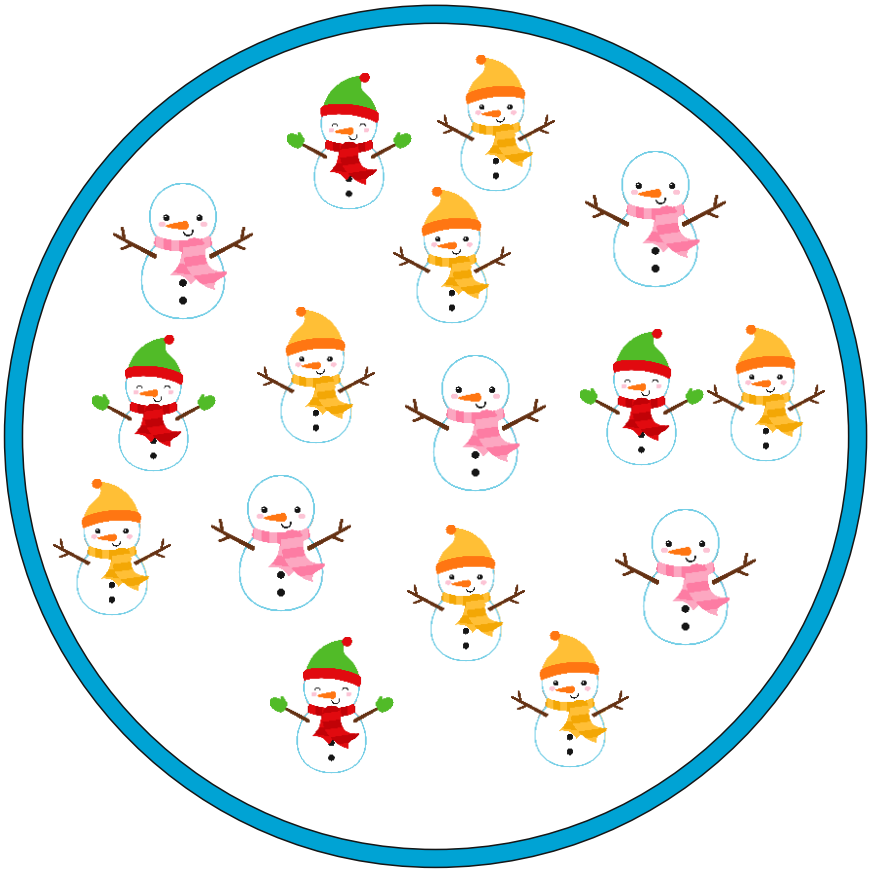

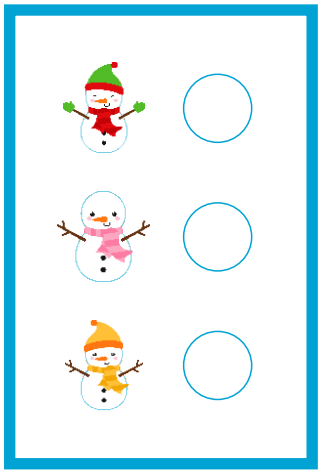

3 Wie viele Schneemänner sind es ?

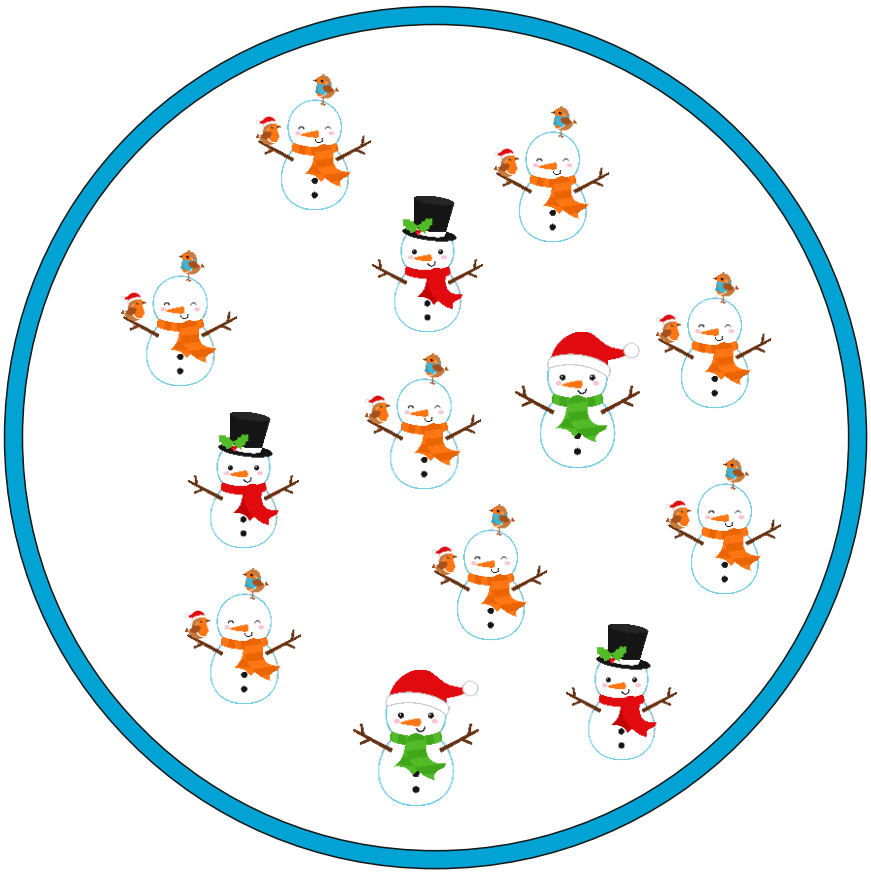

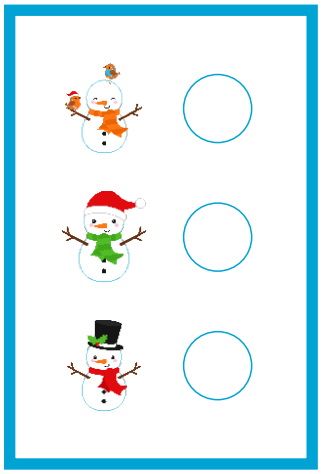

4 Wie viele Schneemänner sind es ?

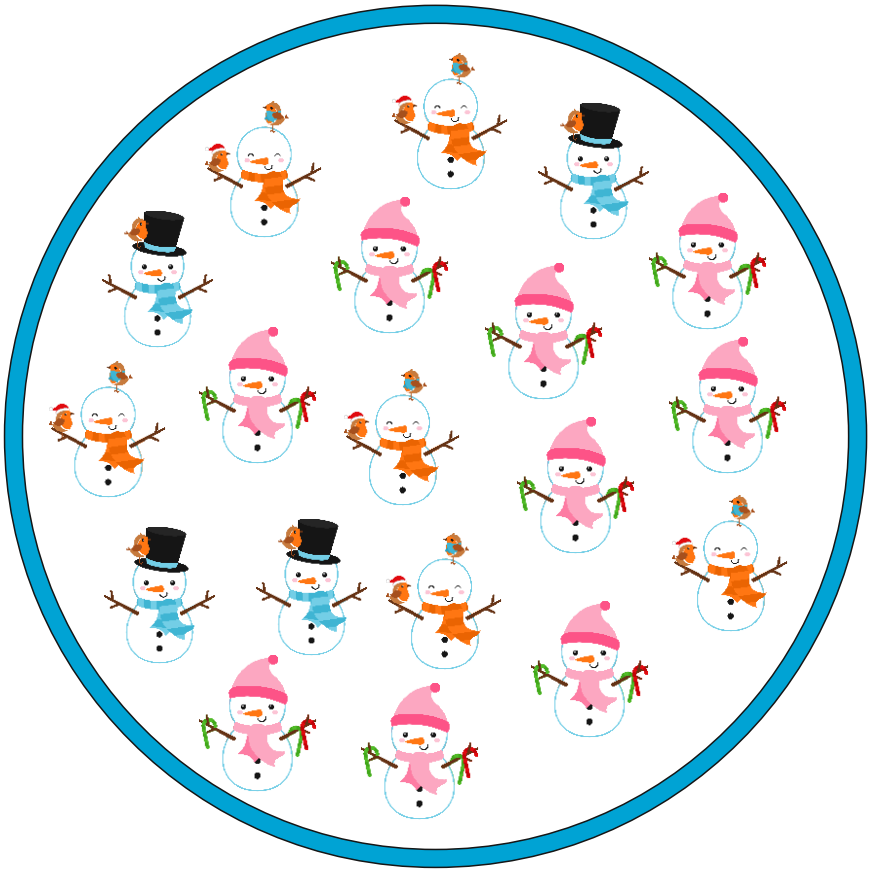

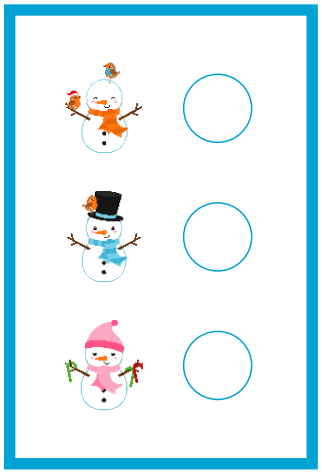

5 Wie viele Schneemänner sind es ?

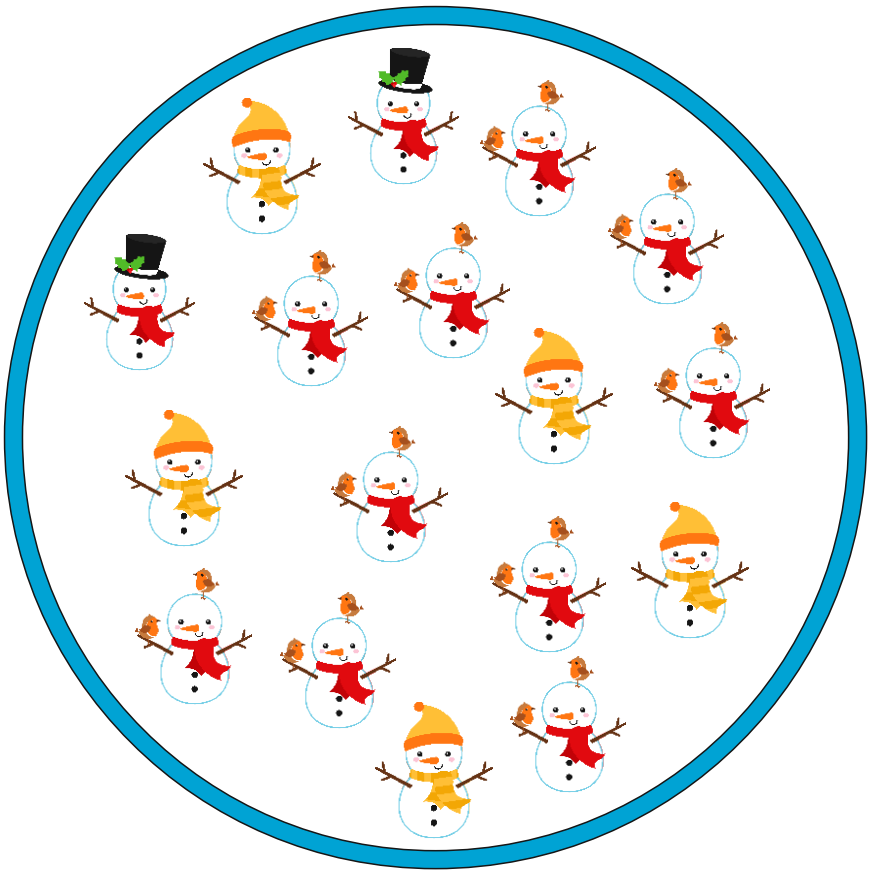

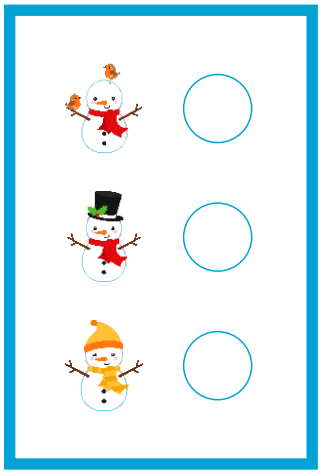

6 Wie viele Schneemänner sind es ?

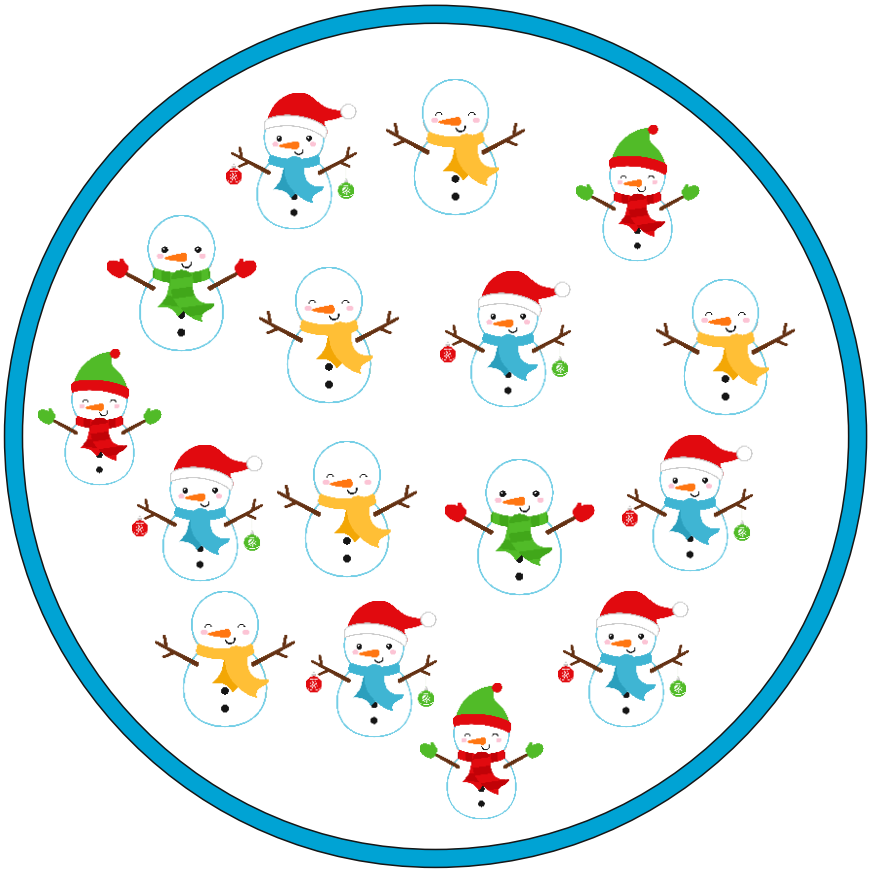

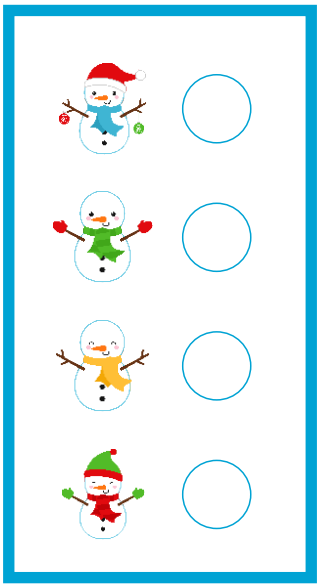

7 Wie viele Schneemänner sind es ?

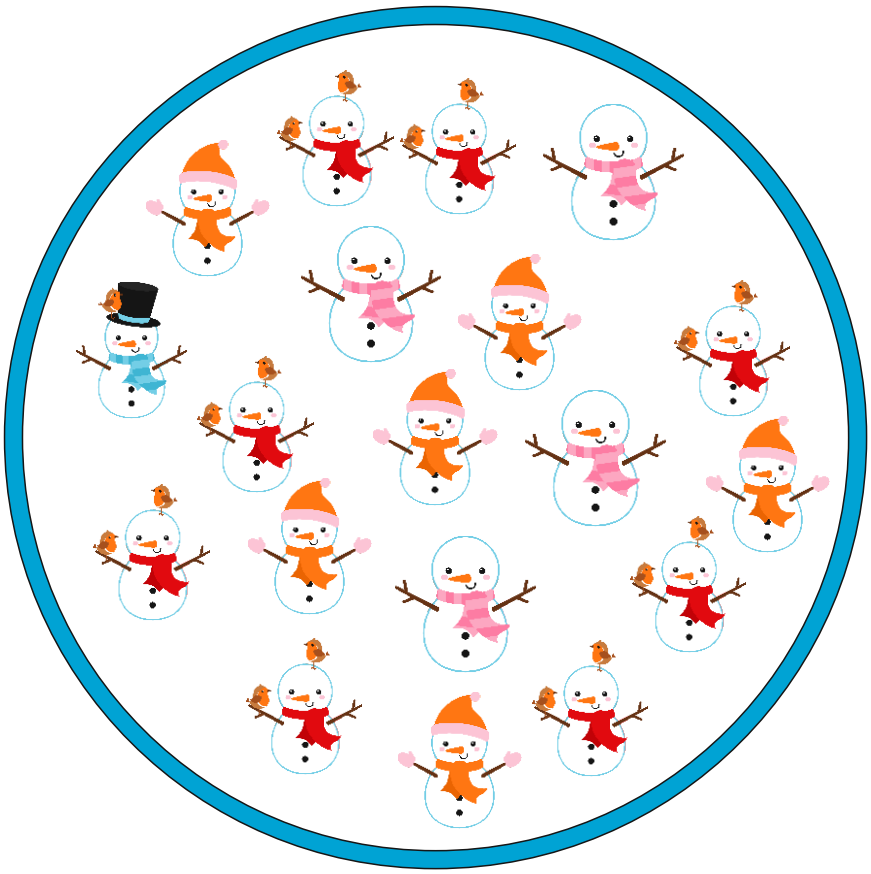

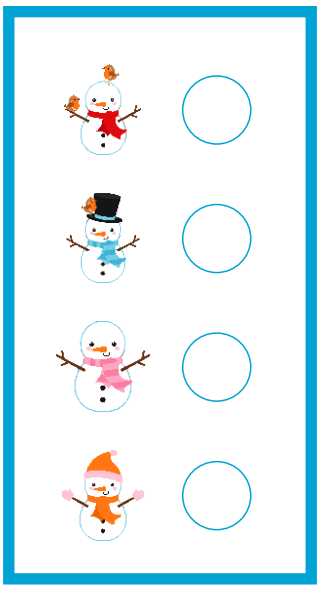

8 Wie viele Schneemänner sind es ?

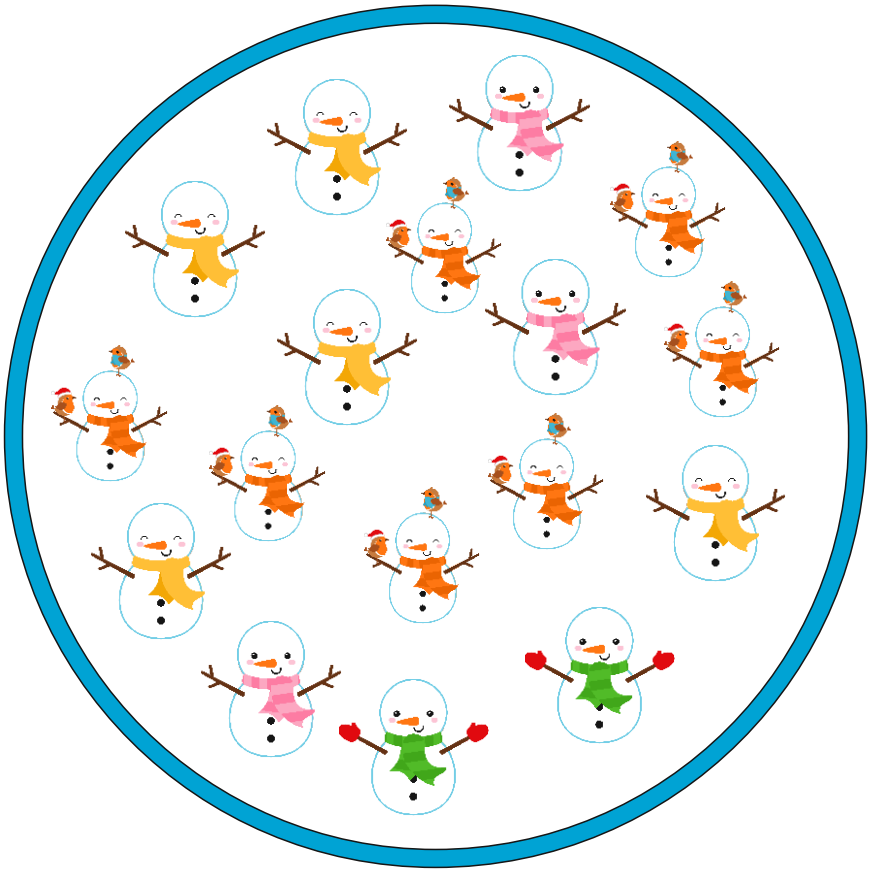

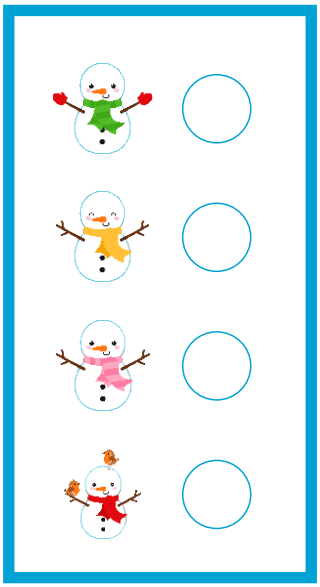

9 Wie viele Schneemänner sind es ?

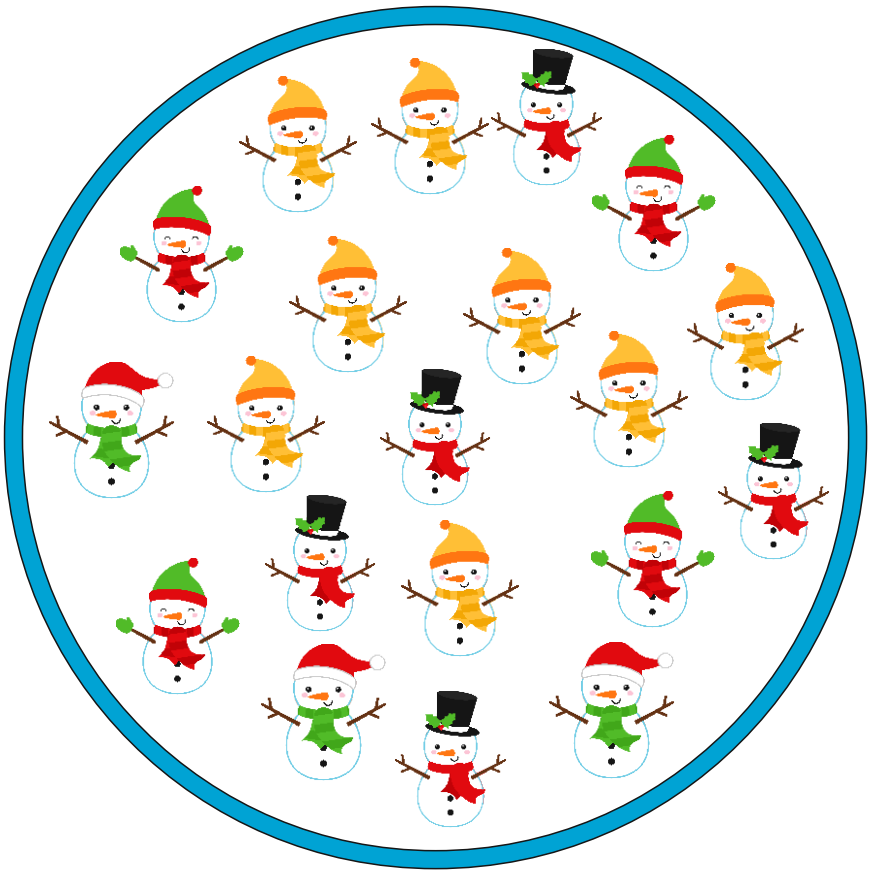

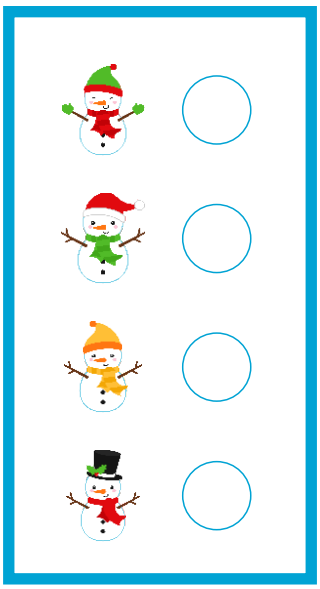

10 Wie viele Schneemänner sind es ?

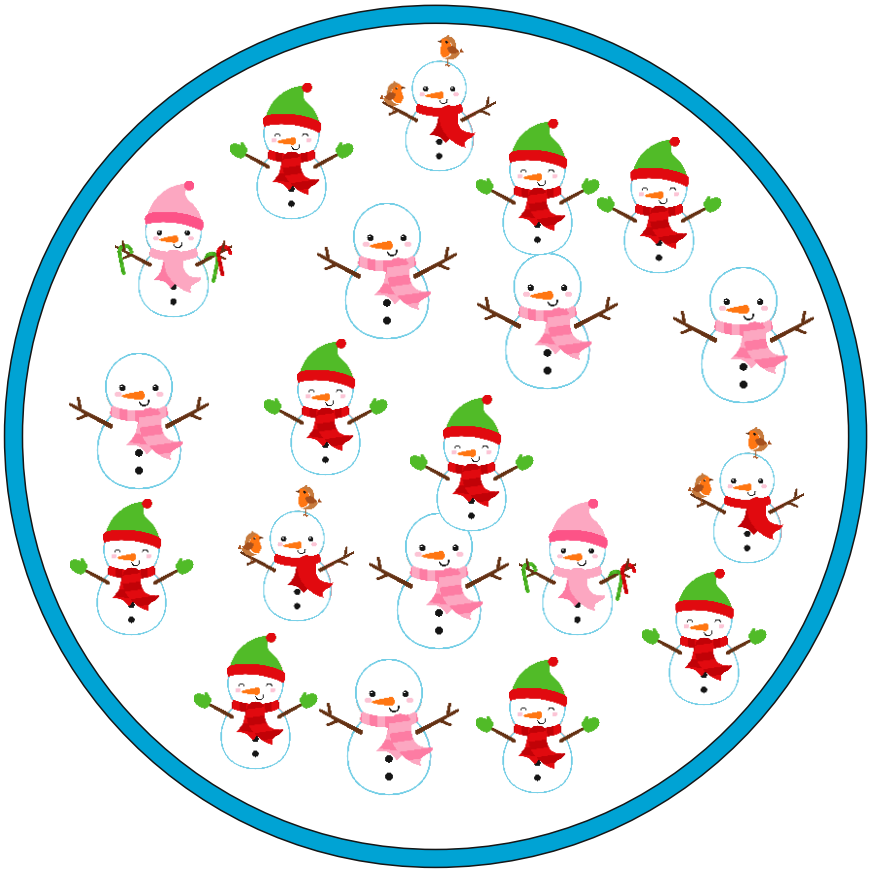

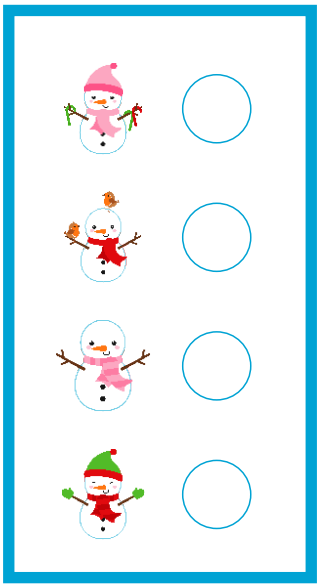

11 Wie viele Schneemänner sind es ?

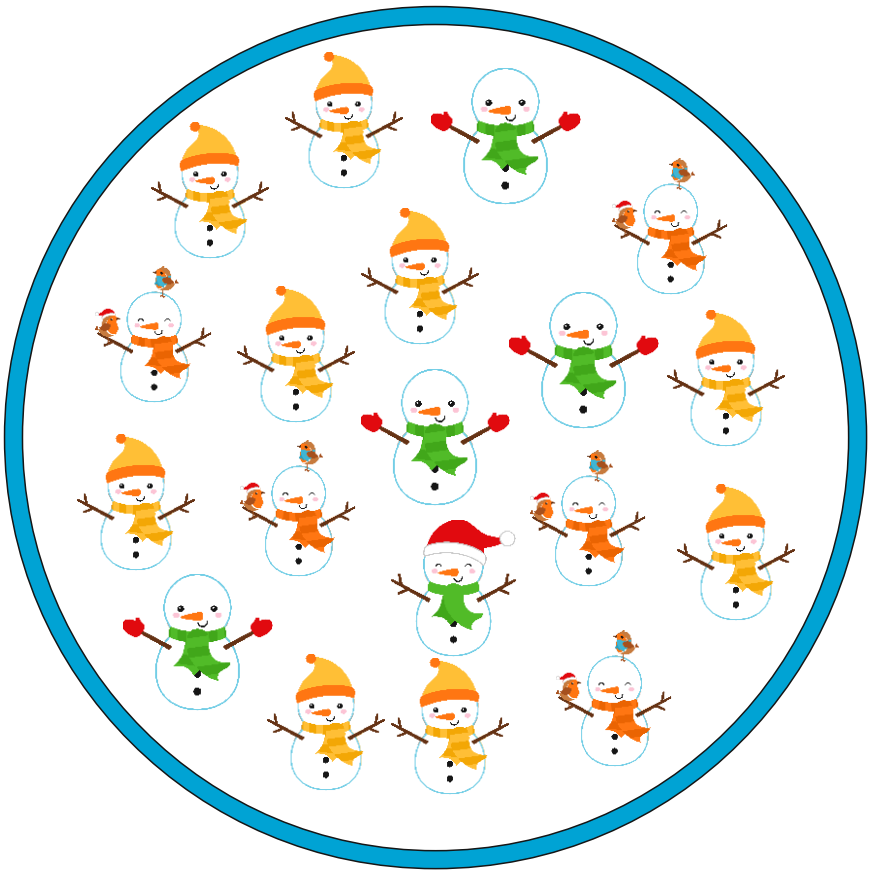

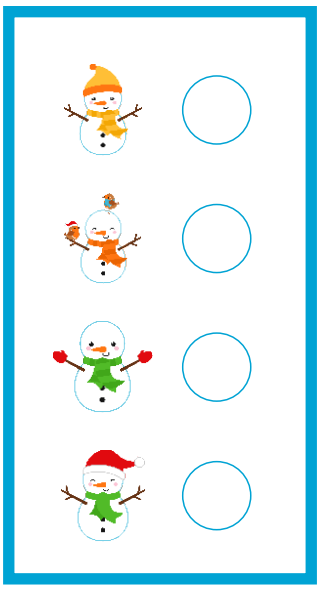

12 Wie viele Schneemänner sind es ?

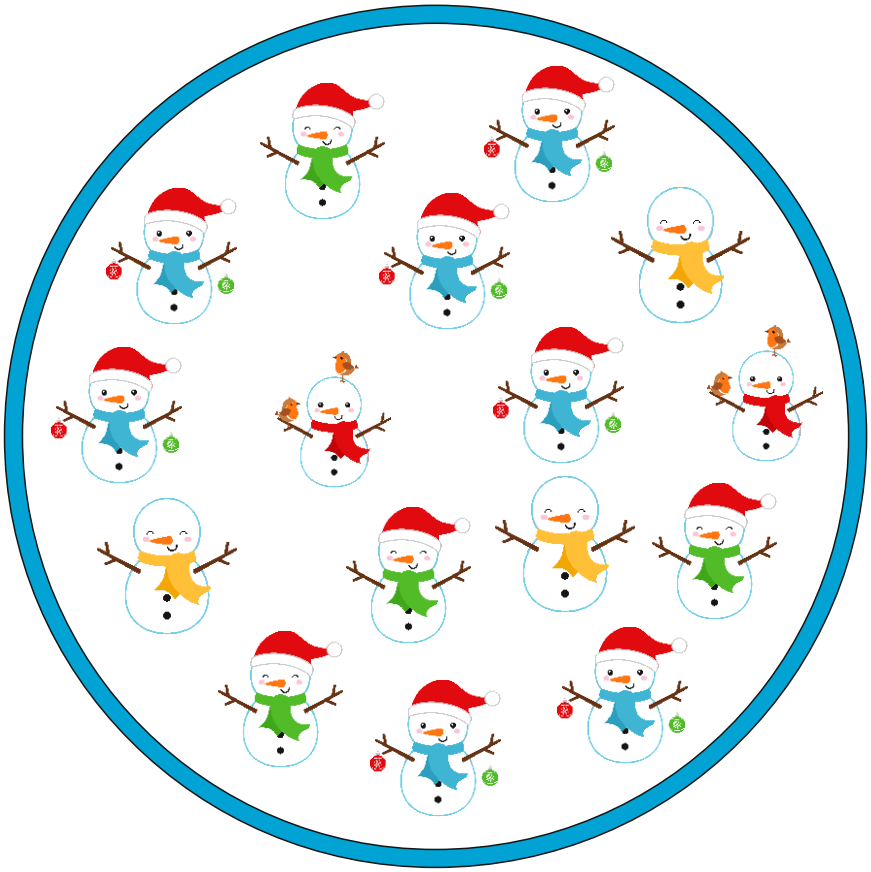

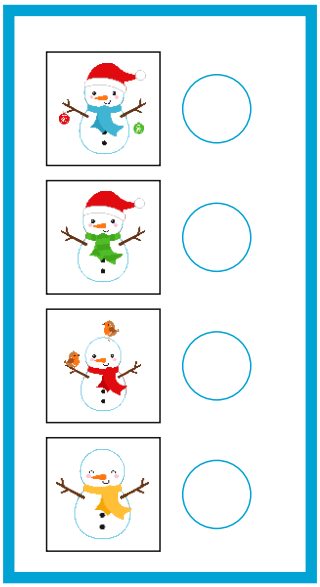

1

3

6

5

2

4

5

7

3

8

2

3

4

6

4

9

5

10

2

5

6

6

2

5

3

7

8

1

4

6

8

2

5

3

7

9

4

3

8

5

10

2

3

6

9

11

9

5

4

1

12

7

4

2

3